Μάθημα 54

1)

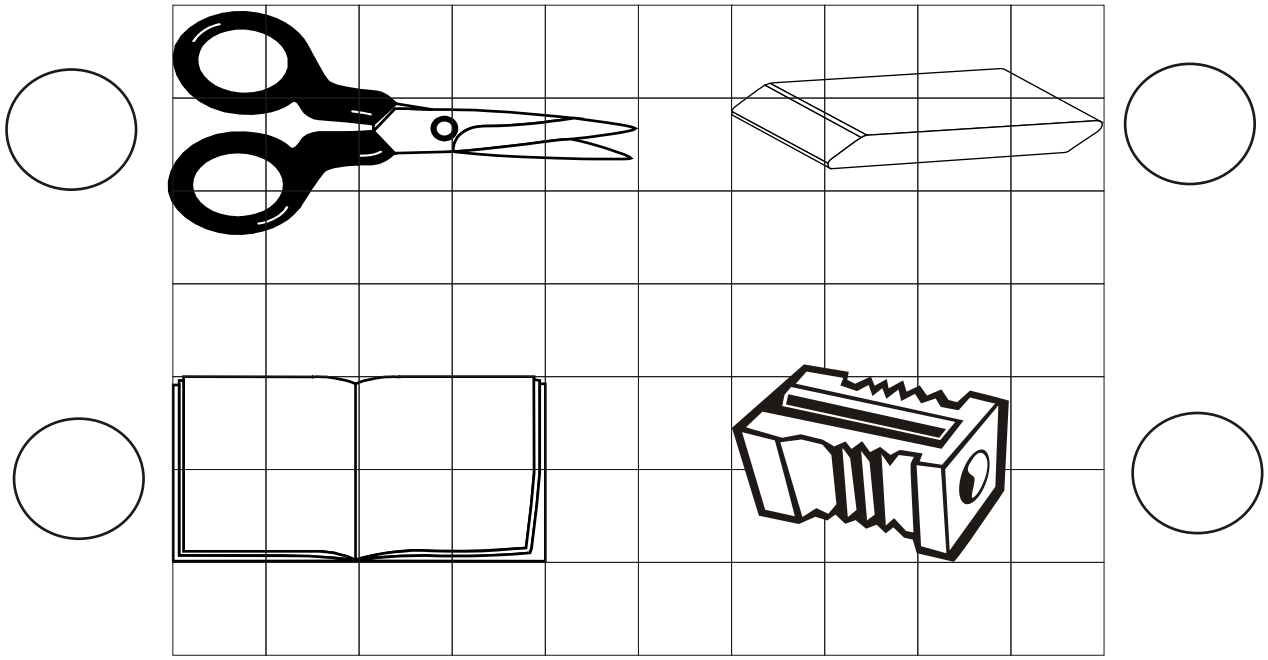

Γράψε στους κύκλους πόσα τετράγωνα μακρύ είναι καθένα από τα σχολικά σου είδη.

2)

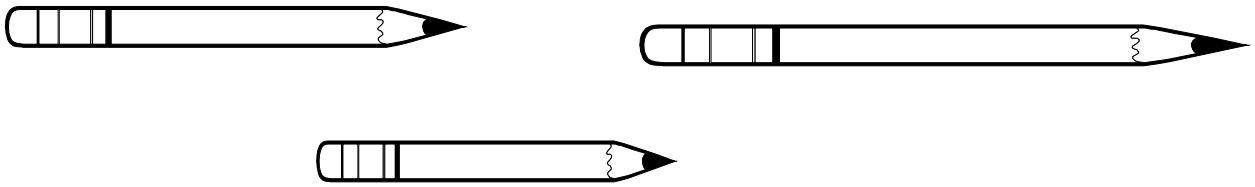

Χρωμάτισε κόκκινο το πιο μακρύ μολύβι και πράσινο το πιο κοντό.

2)

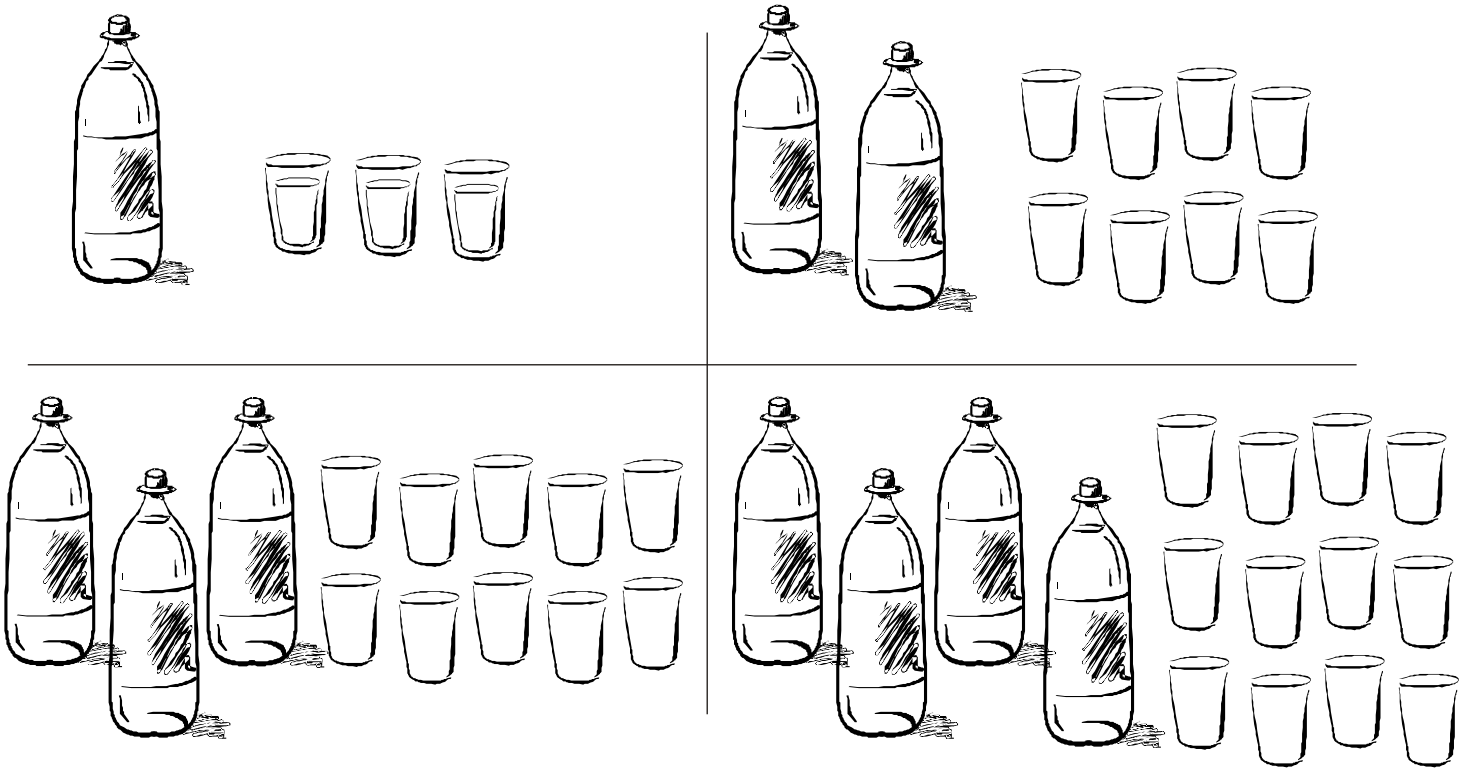

Παρατήρησε και γέμισε κι εσύ τα σωστά ποτήρια κάθε φορά.

Όνομα:_____