Επαναληπτικό μάθημα

Όνομα:_____

1. Μέτρησε πόσα πραγματάκια είναι κάθε φορά

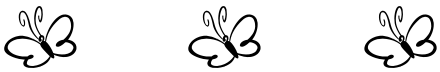	
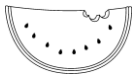	
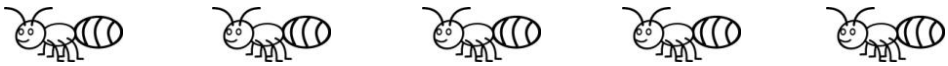	
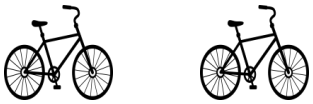	
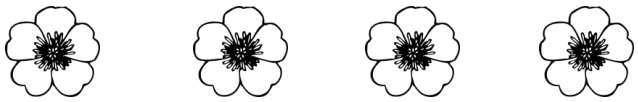	

2. Συμπλήρωσε ή αφαίρεσε (βγάλε) όσα χρειάζονται για να γίνουν όλα όσα λέει στο κουτάκι

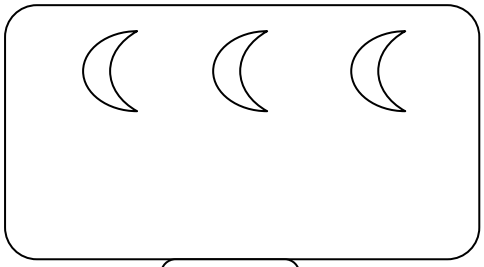

5

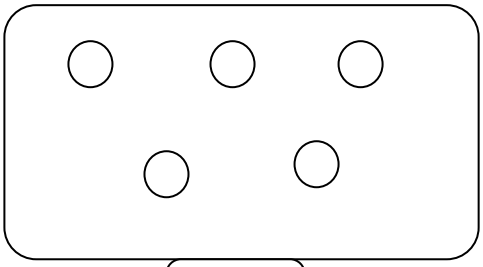

3

3. Συμπλήρωσε ότι λείπει

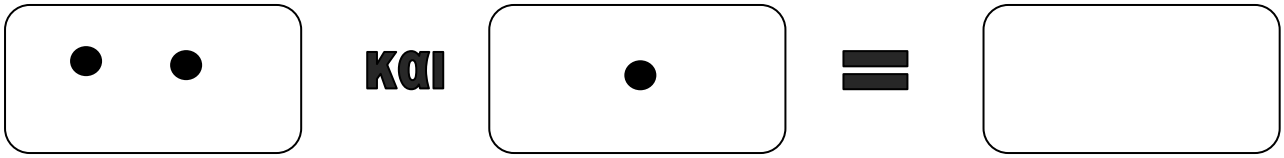

2 και 1 = _____

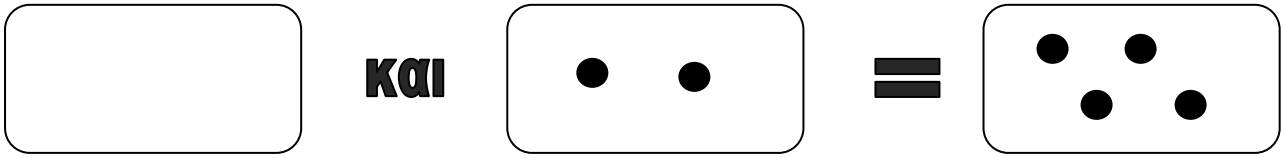

_____ και 2 = 4

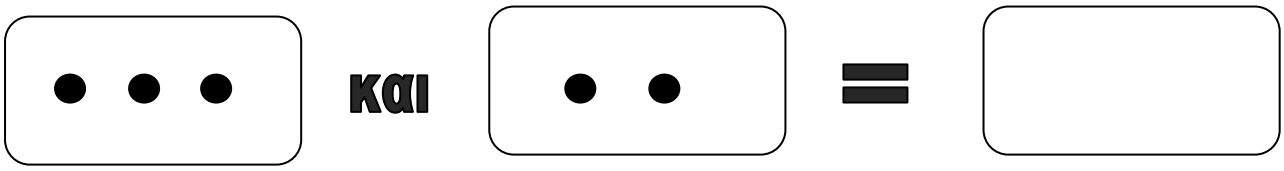

_____ και 2 = _____

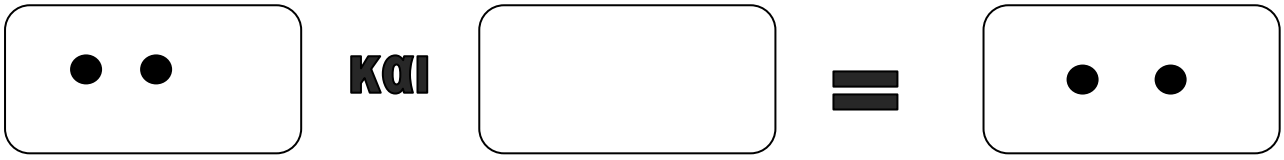

2 και _____ = 2